ZELENJAVNI GRAF

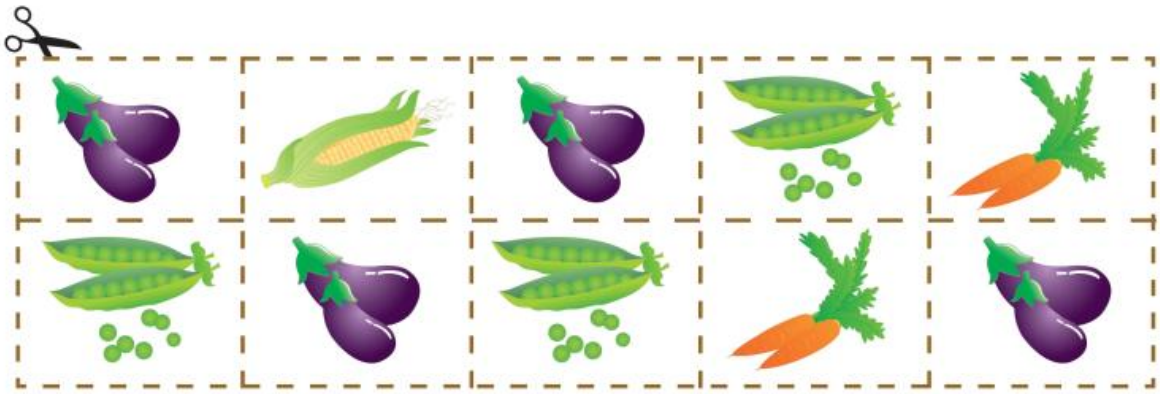

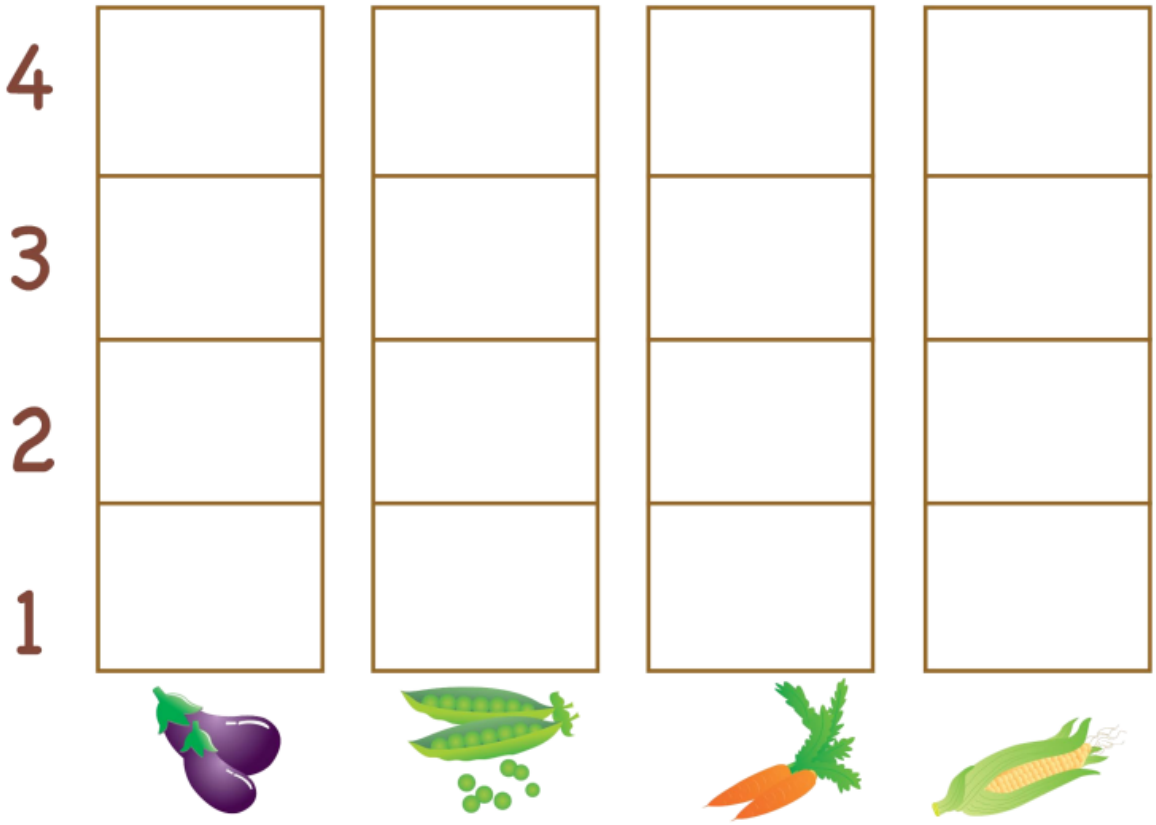

IZREŽI ZELENJAVO IN JO NALEPI V STOLPCE.
KATERE ZELENJAVE JE NAJVEČ IN KATERE NAJMANJ?

SADNI GRAF

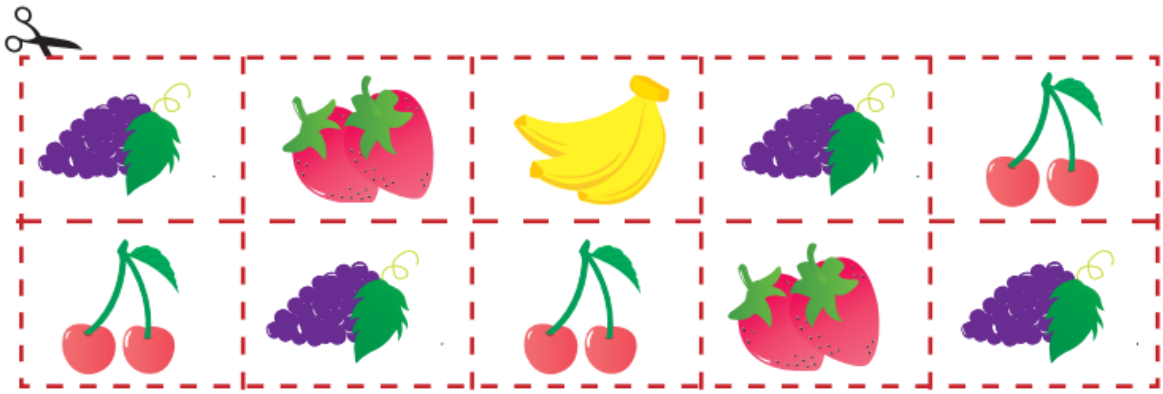

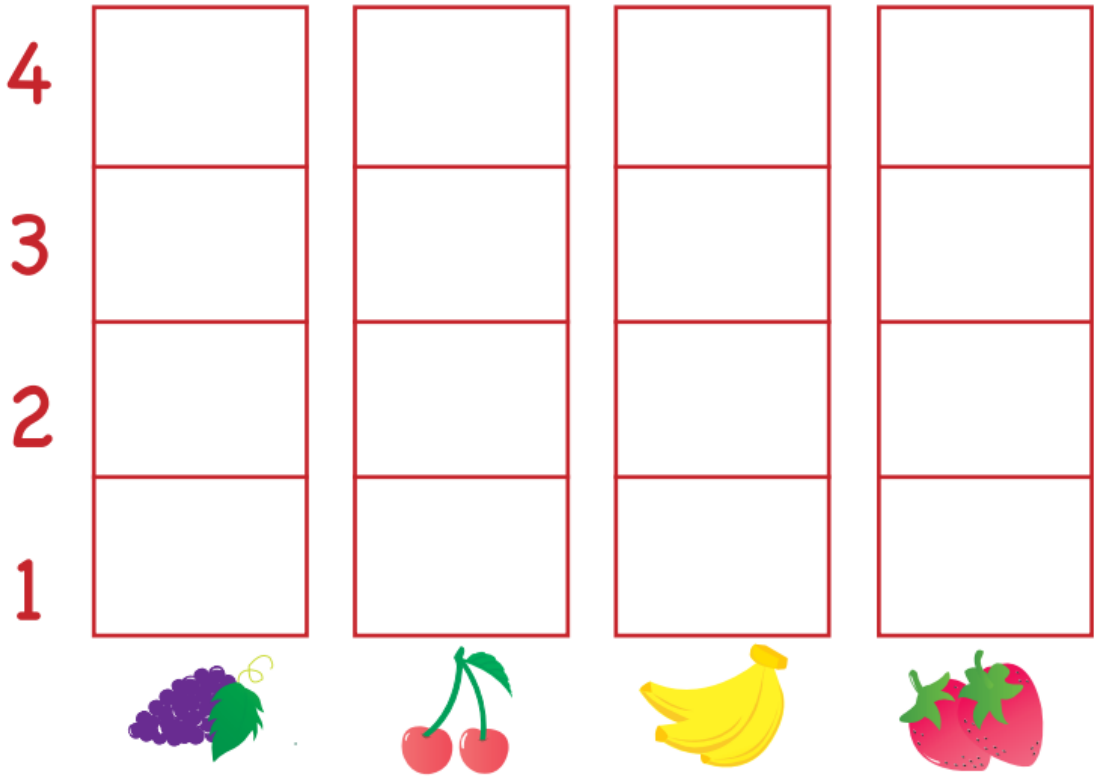

IZREŽI SADJE IN GA NALEPI V STOLPCE.
KATEREGA SADJA JE NAJVEČ IN KATEREGA NAJMANJ?

DREVESNI GRAF

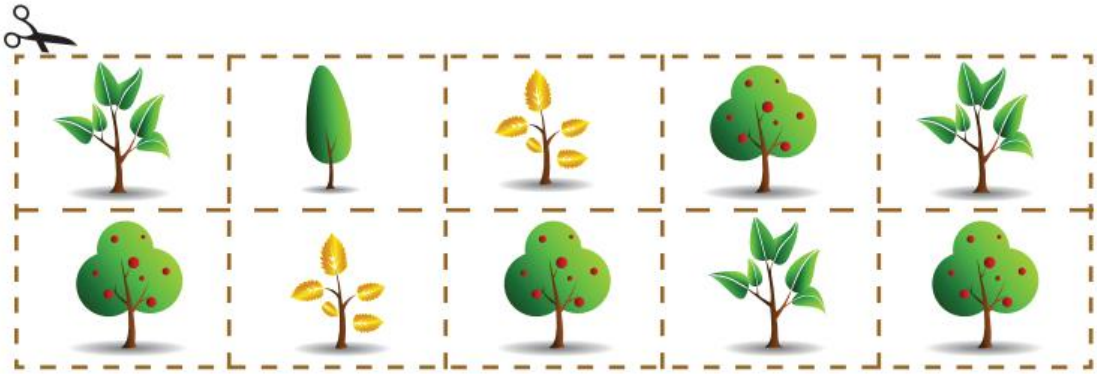

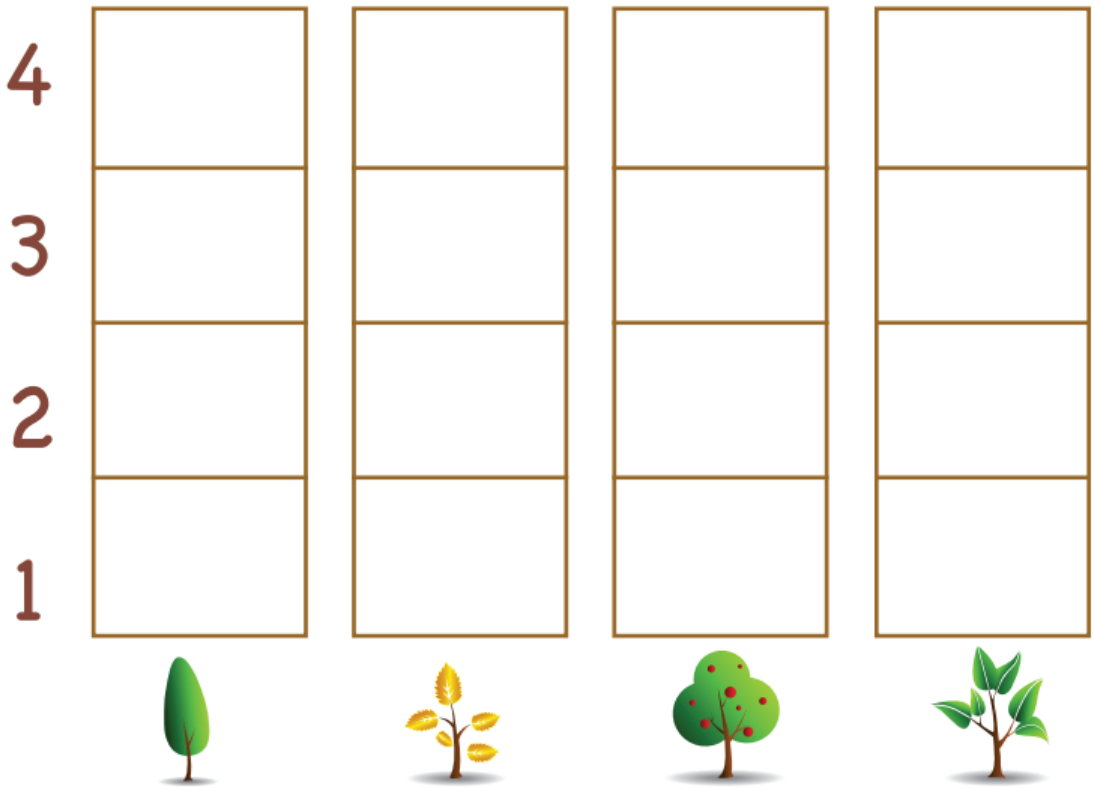

IZREŽI DREVESA IN JIH NALEPI V STOLPCE.
KATERIH DREVES JE NAJVEČ IN KATERIH NAJMANJ?

PTIČJI GRAF

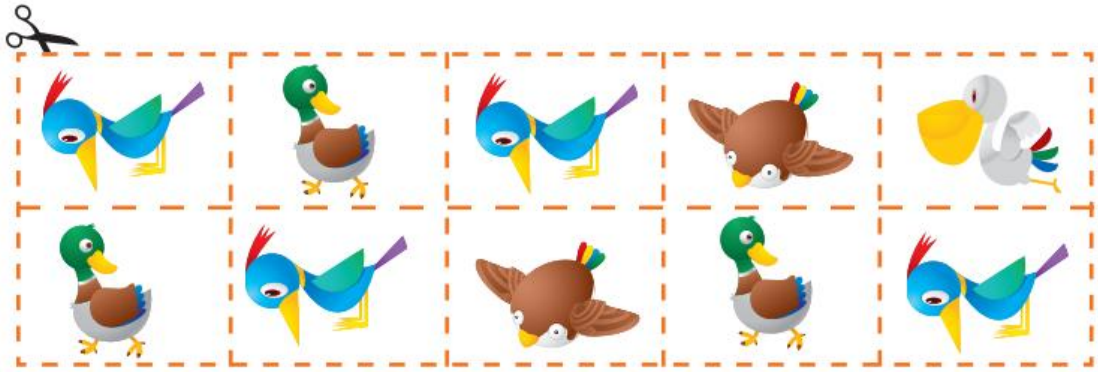

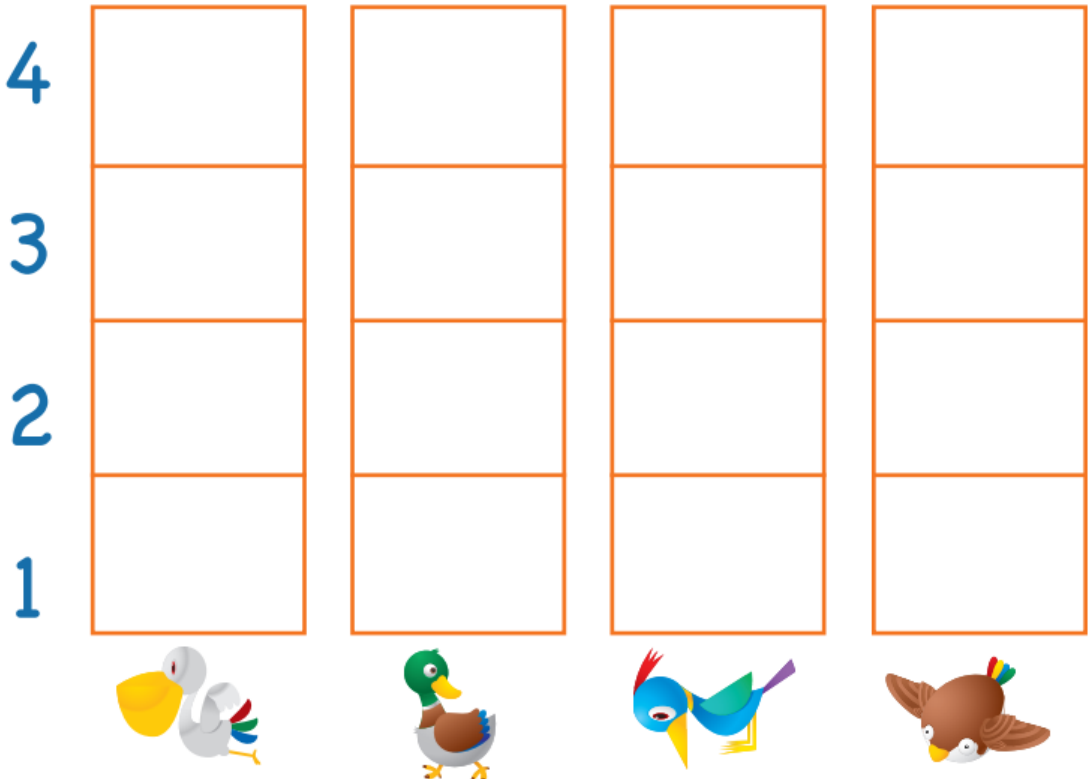

IZREŽI PTICE IN JIH NALEPI V STOLPCE.
KATERIH PTIC JE NAJVEČ IN KATERIH NAJMANJ?

MORSKI GRAF

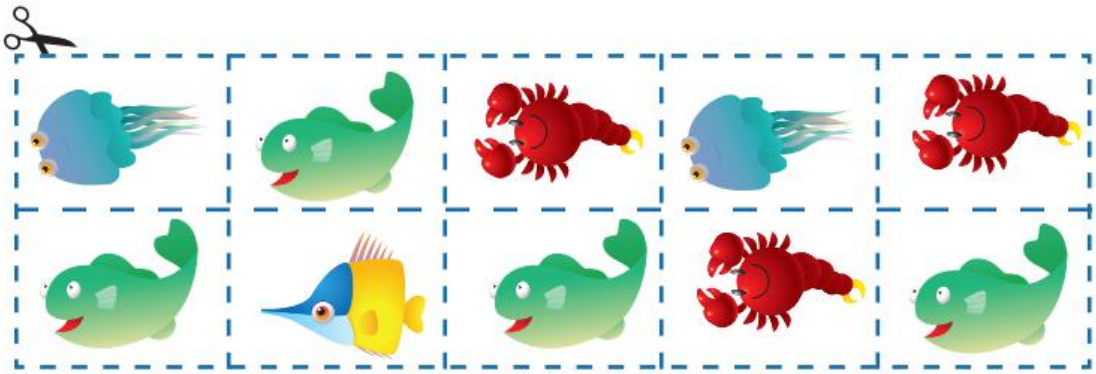

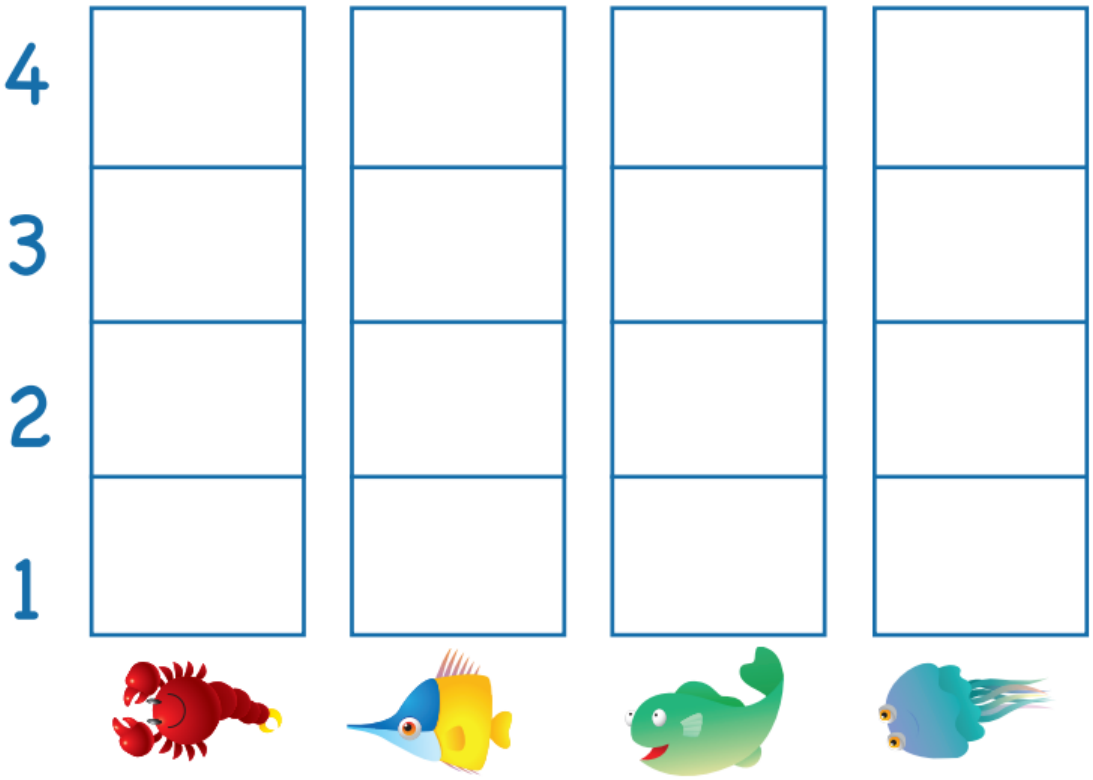

IZREŽI MORSKE ŽIVALI IN JIH NALEPI V STOLPCE.
KATERIH ŽIVALI JE NAJVEČ IN KATERIH NAJMANJ?

ŽIVALSKI GRAF

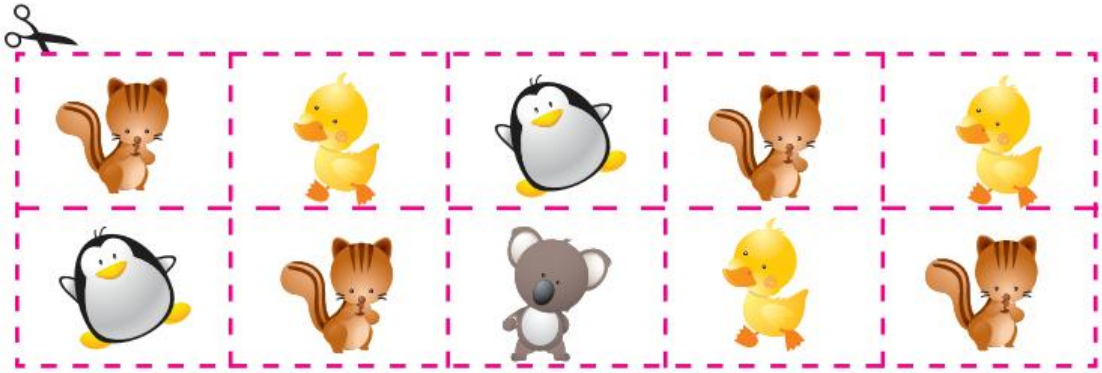

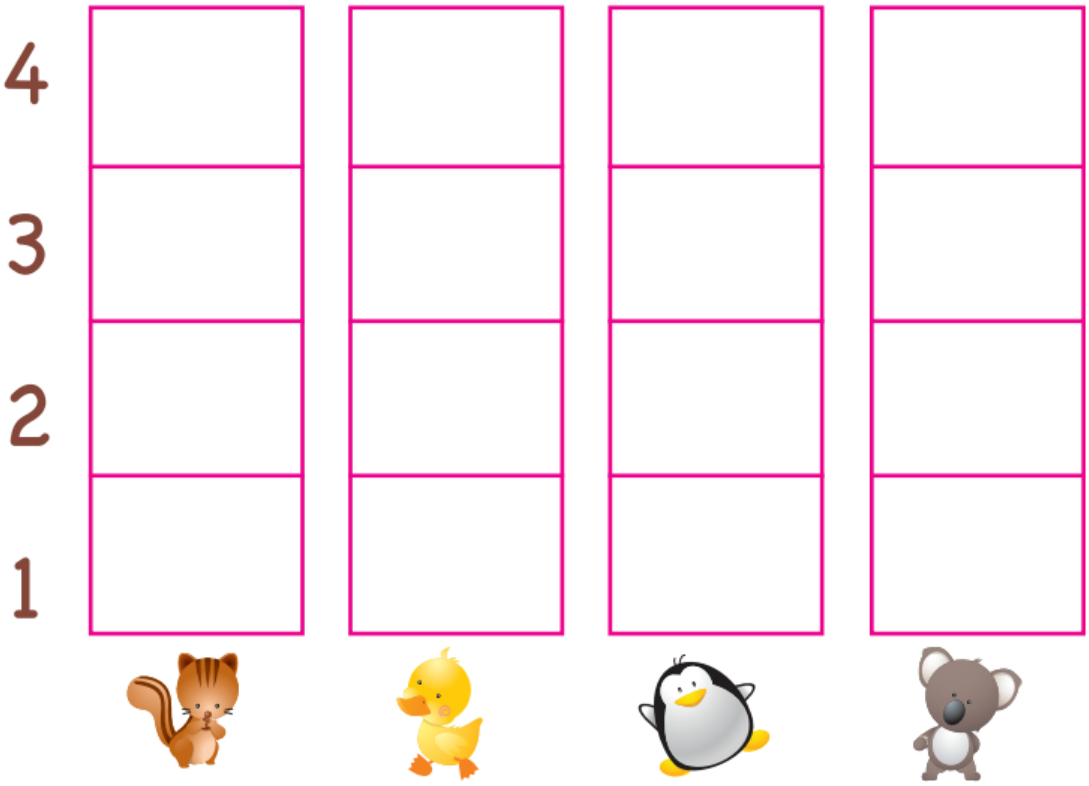

IZREŽI ŽIVALI IN JIH NALEPI V STOLPCE.
KATERIH ŽIVALI JE NAJVEČ IN KATERIH NAJMANJ?

IGRALNI GRAF

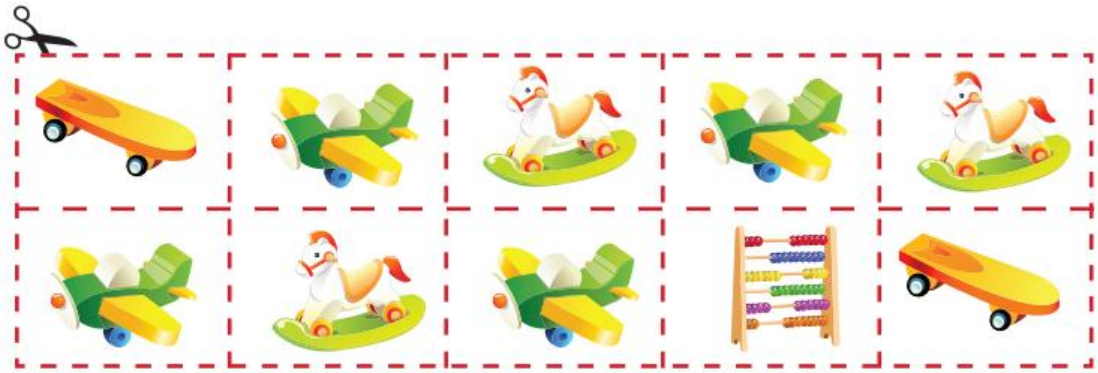

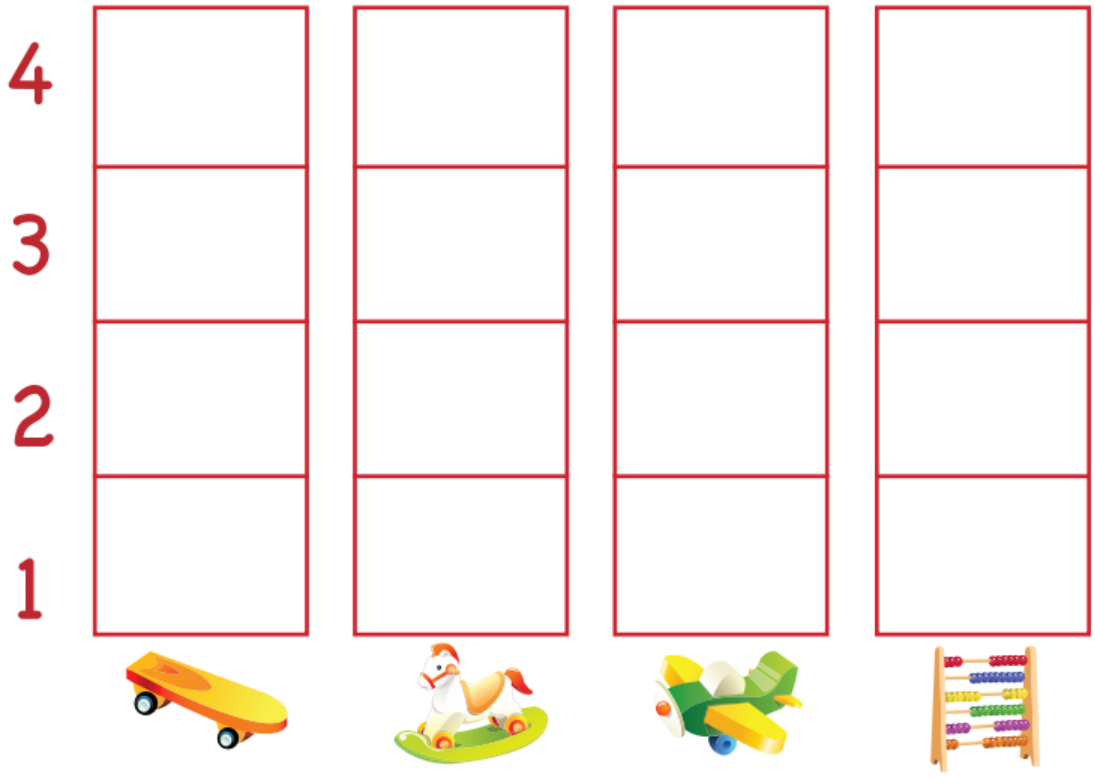

IZREŽI IGRAČE IN JIH NALEPI V STOLPCE.
KATERIH IGRAČ JE NAJVEČ IN KATERIH NAJMANJ?